Reto:

Observe, piense y multiplique

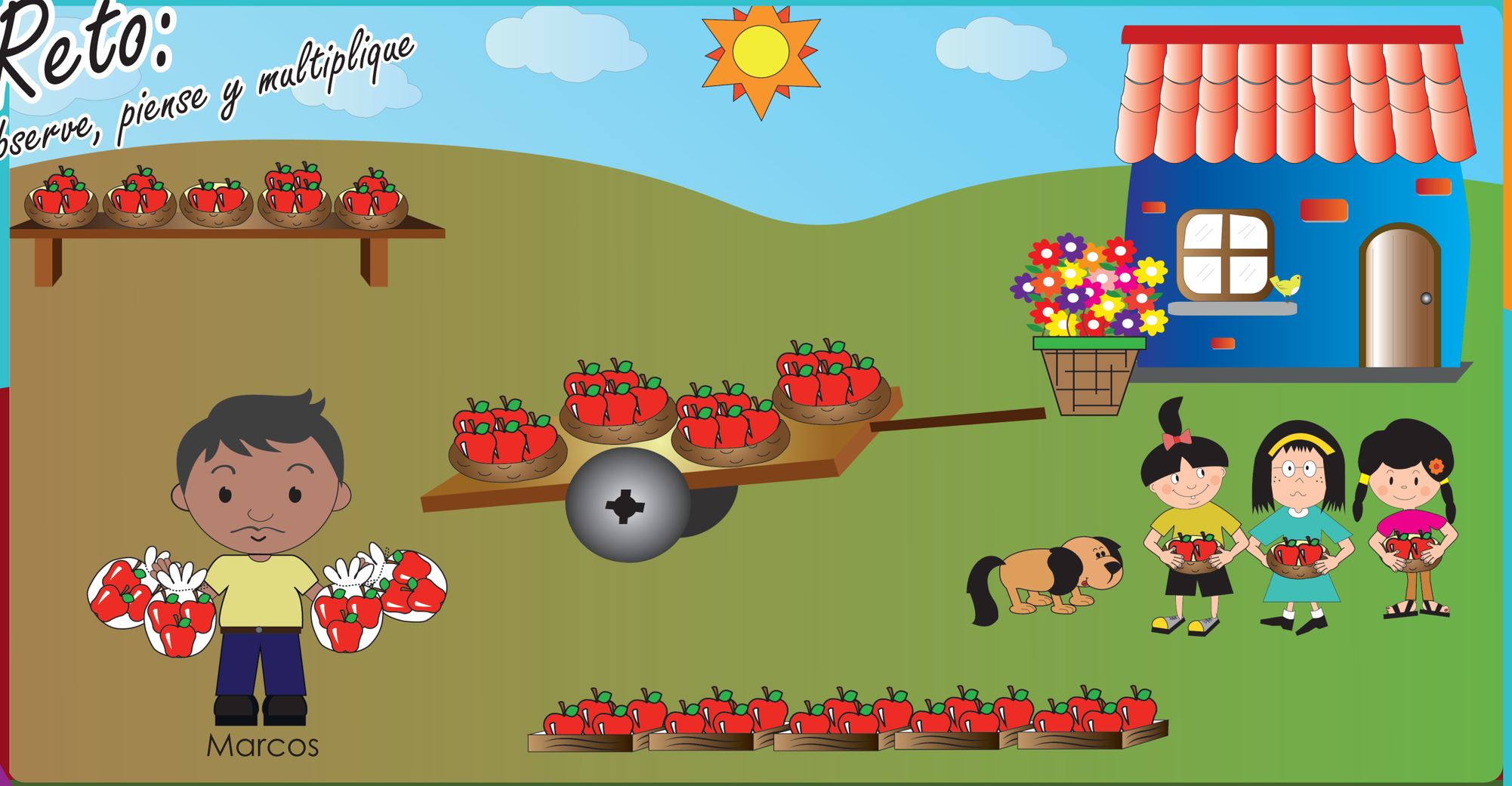

En la carreta hay _____ canastos. Cada canasto de la carreta tiene _____ manzanas y hacen un total de _____ manzanas.

Marcos tiene _____ bolsas de manzanas. En cada bolsa hay ____ manzanas. En total Marcos tiene _____ manzanas.

¡Invente otras historias! ¿Qué pasaría con las manzanas sobre la mesa?

Solución:

En la carreta hay 4 canastos.

Cada canasto de la carreta tiene 5 manzanas y hacen un total de 20 manzanas.

Marcos tiene 4 bolsas de manzanas, en cada bolsa hay 3 manzanas.

En total tiene 12 manzanas.

Este material se elaboró con el apoyo de la Agencia de Cooperación Internacional del Japón -JICA-

Reto:
Los animales de Tomás

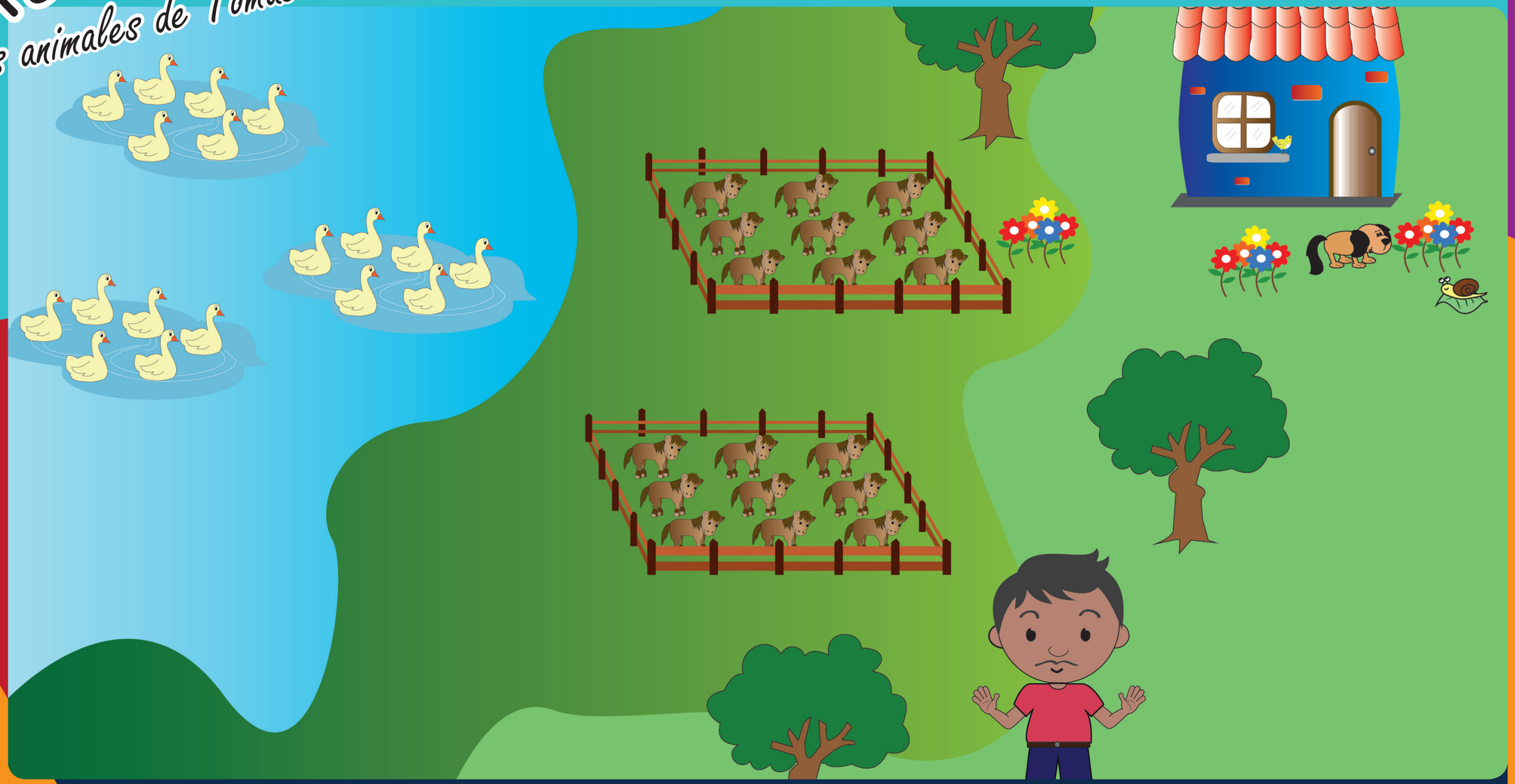

En la granja de Tomás hay una laguna con _____ grupos de patos y en cada grupo hay _____ patos. Tomás tiene _____ patos en total.

Redacte una situación similar con los caballos.

Solución:

En la granja de Don Tomás hay una laguna con 3 grupos de patos, y en cada grupo hay 6 patos. Don Tomás tiene 18 patos en total.

En la granja de Don Tomás hay dos corrales. En cada corral hay 9 caballos, así que Don Tomás tiene 18 caballos en total.

Este material se elaboró con el apoyo de la Agencia de Cooperación Internacional del Japón -JICA-

Reto:
Trazando formas

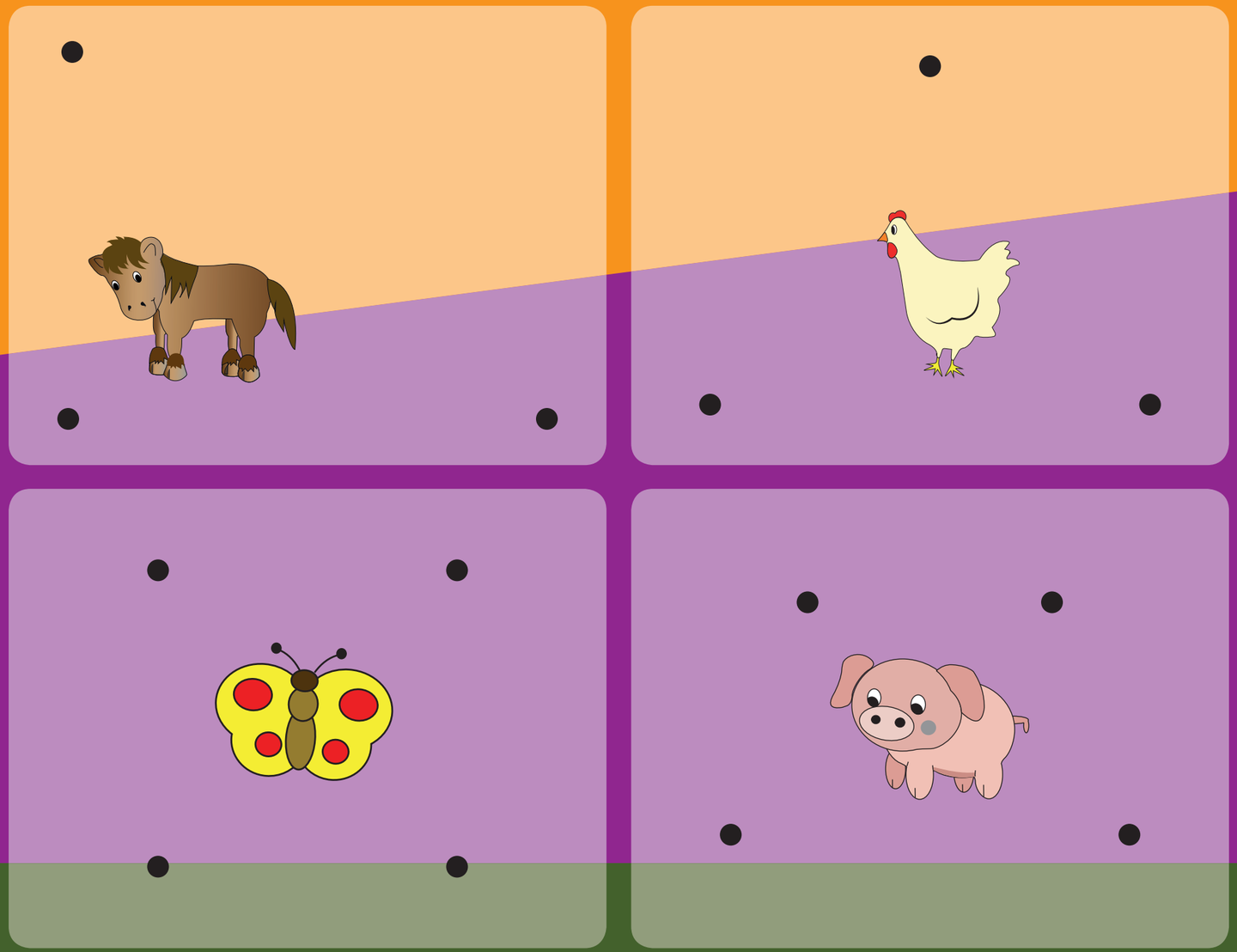

Observe los puntos que rodean a cada animalito, unálos utilizando líneas rectas.
¿Qué figuras geométricas encontró?

Solución:

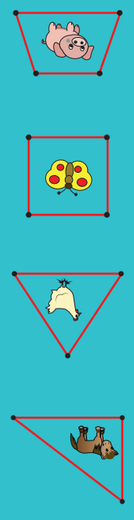

Este material se elaboró con el apoyo de la Agencia de Cooperación Internacional del Japón -JICA-